അർദ്ധവാർഷിക മൂല്യനിർണയം 2017-18

ഉദ്ഗ്രഥനം- ഒന്നാം ദിവസം

സ്റ്റാൻഡേർഡ് : I

പേര്: ..... സ്കൂൾ:.....

വർക്ക്ഷീറ്റ് 1

സുന്ദരിപ്പൂക്കൾ

നിലവാരസൂചിക

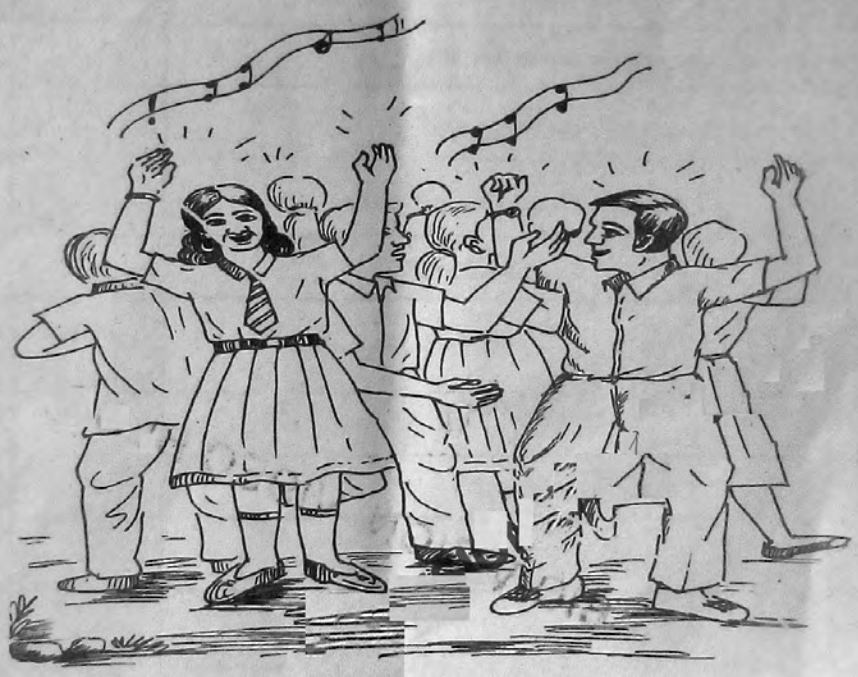

പൂ പൂ വെള്ളപ്പൂ
വെള്ള നിറത്തിൽ തുമ്പപ്പൂ
പൂ പൂ മഞ്ഞപ്പൂ
മഞ്ഞ നിറത്തിൽ.....

.....

.....

.....

.....

അനുവിന്റെ സീറ്റ്

നിലവാരസൂചിക

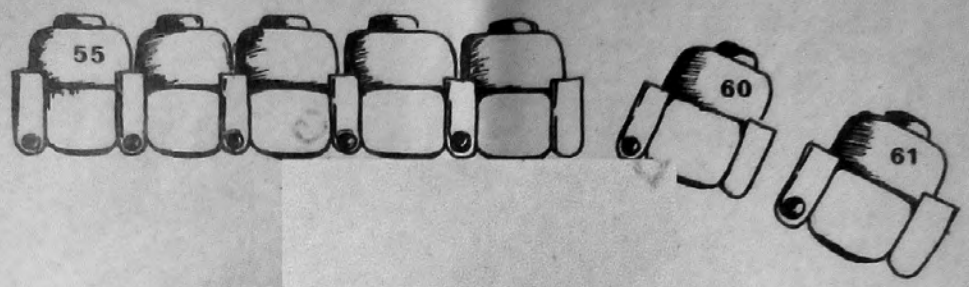

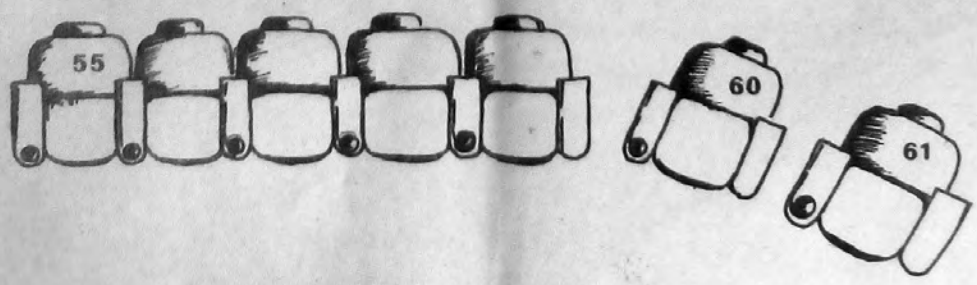

അനുവിനും കുടുംബത്തിനും കിട്ടിയ സീറ്റ് നമ്പറുകൾ നോക്കൂ.

അച്ഛൻ	55
അനു	58
അമ്മ	60
ചേച്ചി	61

- അനുവിന്റെ സീറ്റിന് നമ്പർ നൽകൂ

- അച്ഛന്റെ സീറ്റിനും അമ്മയുടെ സീറ്റിനും ഇടയിലുള്ള സീറ്റുകൾ എത്ര?

- അച്ഛന്റെ സീറ്റുമുതൽ ചേച്ചിയുടെ സീറ്റുവരെ ക്രമമായി നമ്പർ എഴുതൂ.

ആരോഗ്യം

ശരിയായ ആരോഗ്യശീലങ്ങൾക്ക് നിറം നൽകൂ

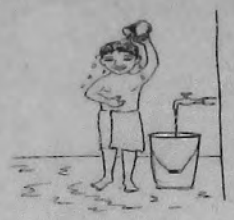

കുളിക്കുന്നു.

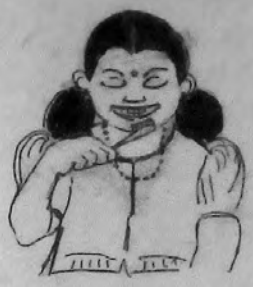

പല്ല് തേയ്ക്കുന്നു.

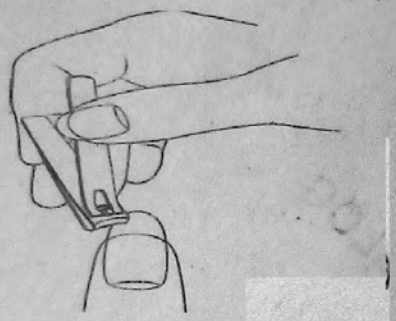

നഖം മുറിക്കുന്നു.

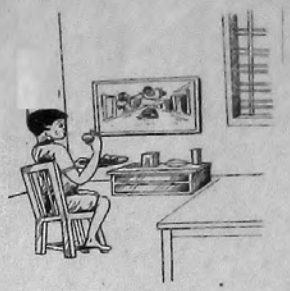

ആഹാരം കഴിച്ചുകൊണ്ട് ടി.വി. കാണുന്നു.

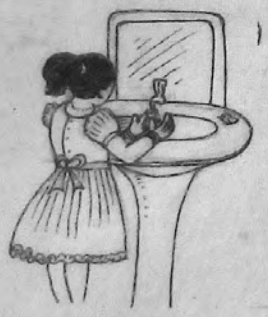

കൈ കഴുകുന്നു.

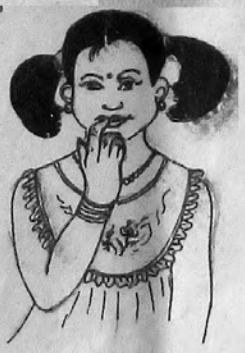

നഖം കടിക്കുന്നു.

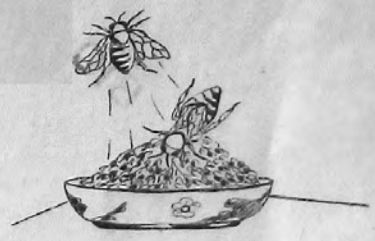

ആഹാരം തുറന്നുവെക്കുന്നു.

- ഇനിയും ഉണ്ടല്ലോ നാം പാലിക്കേണ്ട ആരോഗ്യശീലങ്ങൾ.
  ഏതെങ്കിലും ഒന്ന് എഴുതൂ. ചിത്രം വരച്ചാലും മതി.

വർക്ക്ഷീറ്റ് 4

സംഖ്യാ പാറ്റേൺ

നിലവാരസൂചിക

ഇടതു വശത്തുള്ള പാറ്റേണിനു യോജിച്ച പാറ്റേൺ വലതു വശത്തു നിന്നും കണ്ടെത്തി വരച്ച് യോജിപ്പിക്കൂ.

2	4	6

60	70	80

5	8	11

10	12	14

10	20	30

12	15	18

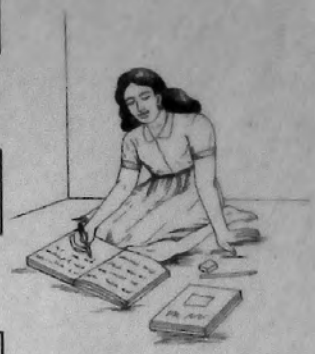

- അടുത്ത ചിത്രം വരയ്ക്കൂ.

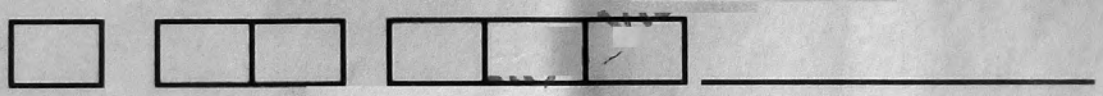

- ഒരു സംഖ്യാപാറ്റേൺ നിർമിക്കൂ.