A

102

അർദ്ധവാർഷിക മൂല്യനിർണയം 2017-18

ക്ലാസ് : I

ഉദ്ഗ്രഥനം- രണ്ടാം ദിവസം

പേര്:.....സ്കൂൾ:.....

വർക്ക്ഷീറ്റ് .5

ഉണ്ണിക്കുട്ടന്റെ പിറന്നാൾ

നിലവാരസൂചിക

വായിച്ചു നോക്കാം

ഉണ്ണിക്കുട്ടന്റെ പിറന്നാളാണ്.
അവൻ പുതിയ ഉടുപ്പിട്ടു.
സമ്മാനപ്പൊതിയുമായി അമ്മാവൻ വന്നു.
കുട്ടുകാരും എത്തി.
ഉണ്ണിക്കുട്ടൻ കേക്ക് മുറിച്ചു.
കൂട്ടുകാർക്ക് കേക്ക് നൽകി
എല്ലാവരും ഊഞ്ഞാലാടി.
അമ്മ സദ്യ വിളമ്പി.
എല്ലാവരും സദ്യ ഉണ്ടു.

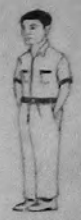

- ചിത്രം നോക്കി പദങ്ങൾ കണ്ടെത്തി എഴുതു.

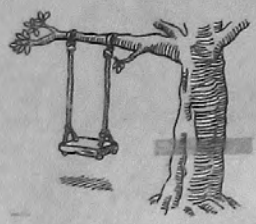

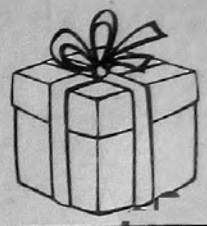

- ചിത്രം നോക്കി വാക്യങ്ങൾ എഴുതു.

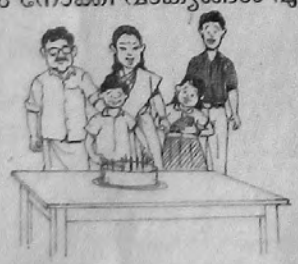

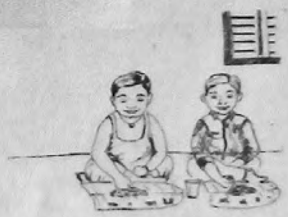

- ചിത്രം വരയ്ക്കാം

സമ്മാനപ്പൊതിയുമായി അമ്മാവൻ വന്നു.

പഠനയാത്ര

നിലവാരസൂചിക

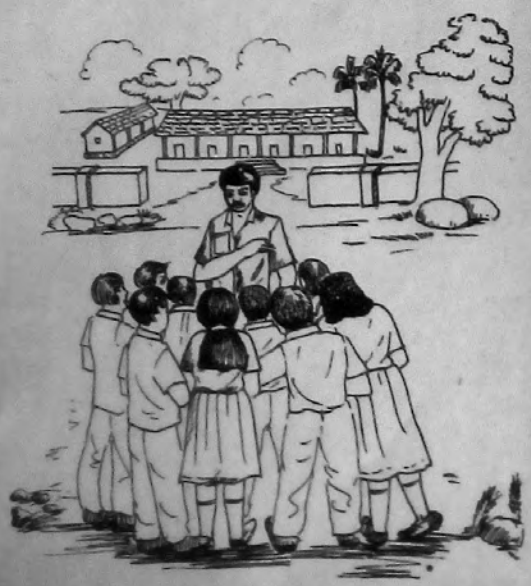

ഓരോ ക്ലാസിലും പഠനയാത്രയ്ക്ക് പോയ കുട്ടികളുടെ എണ്ണം കണ്ടെത്തൂ.

ക്ലാസ്	ആൺകുട്ടികൾ	പെൺകുട്ടികൾ	ആകെ കുട്ടികൾ
1	6	3	
2	7	9	
3	12	7	
4	5	15	

ഏത് ക്ലാസിൽ നിന്നാണ് കൂടുതൽ കുട്ടികൾ പഠനയാത്രയ്ക്ക് പോകുന്നത്?

വർക്ക്ഷീറ്റ്. 7 ആടും പൂച്ചയും നിലവാരസൂചിക

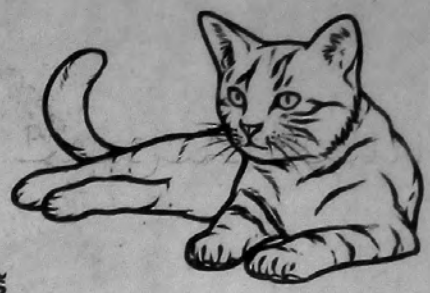

ആടിന്റെയും പൂച്ചയുടെയും പ്രത്യേകതകളാണ് താഴെ കൊടുത്തിരിക്കുന്നത്. വായിച്ചുനോക്കൂ.

- നാലു കാലുകൾ
- ഇലകൾ തിന്നും
- വീട്ടിൽ വളർത്തും
- മേ... മേ... കരയും
- പ്രത്യേകം കൂട്
- ങ്യാവു... ങ്യാവു... കരയും
- പലനിറം
- പാൽ തരും
- എലിയെ പിടിക്കും
- മീൻ ഇഷ്ടം

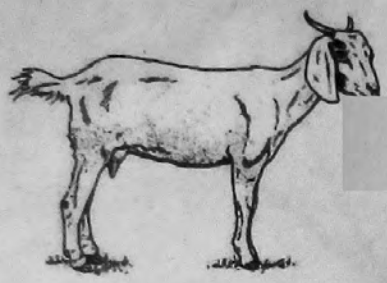

രണ്ട് ജീവികൾക്കും ഒരു പോലെ യോജിച്ച പ്രത്യേകതകൾ കണ്ടെത്തി എഴുതൂ.

രണ്ട് ജീവികൾക്കുമുള്ള പ്രത്യേകതകൾ കണ്ടെത്തി എഴുതൂ.

ആട്	പൂച്ച

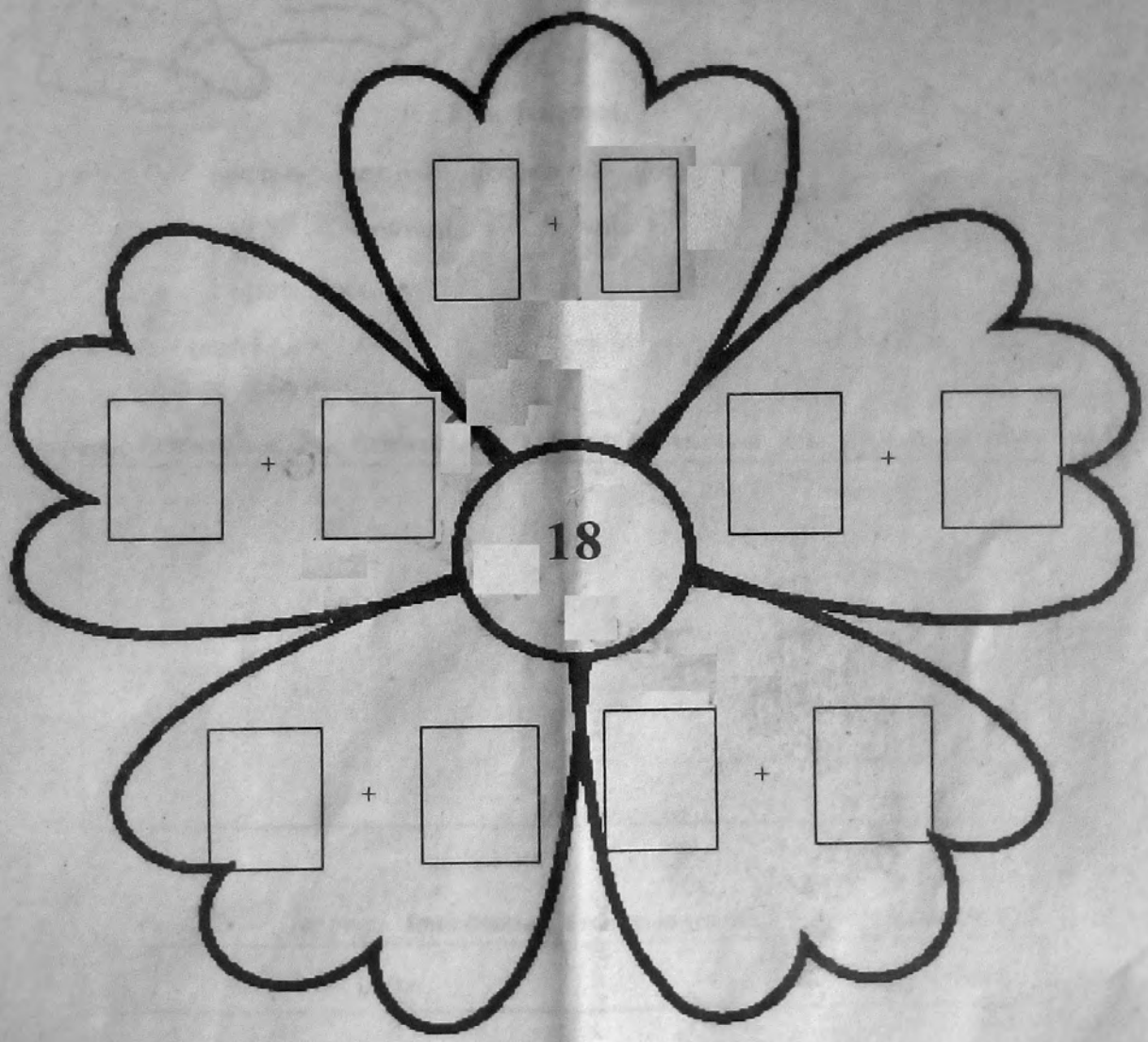

18 നെ രണ്ട് വ്യത്യസ്ത സംഖ്യകളുടെ കൂട്ടങ്ങളായി എഴുതൂ.

സൂത്രക്കാരി കാക്ക

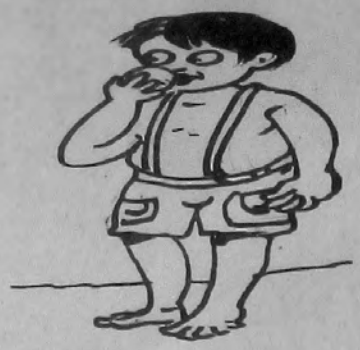

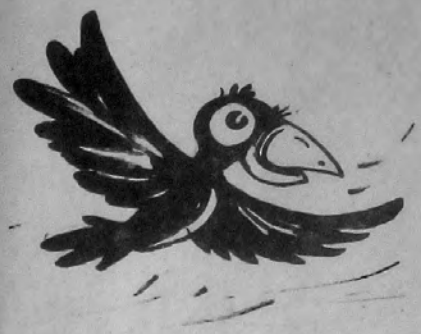

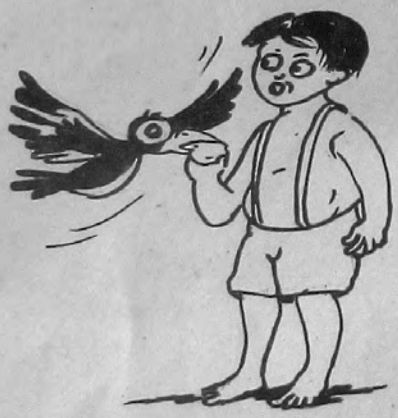

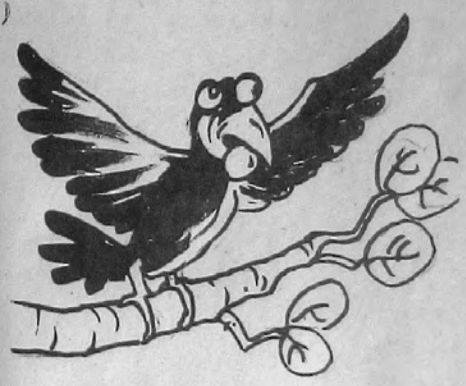

ചിത്രങ്ങൾ നോക്കി ലഘു വാക്യങ്ങളിൽ കഥ എഴുതൂ.

• വട നഷ്ടപ്പെട്ട ഉണ്ണിക്കുട്ടൻ പിന്നീട് എന്ത് ചെയ്തിട്ടുണ്ടാവും.