A

സമഗ്ര ശിക്ഷാ കേരളം

വാർഷിക മൂല്യനിർണ്ണയം 2022-23

ഉദ്ഗ്രഥനം - രണ്ടാം ദിവസം

102

ക്ലാസ് : 1

പേര്: ..... സ്കൂൾ:.....

പ്രവർത്തനം - 6 ജഗ്ഗുവിന് സചികരണം

നിലവാരസൂചിക

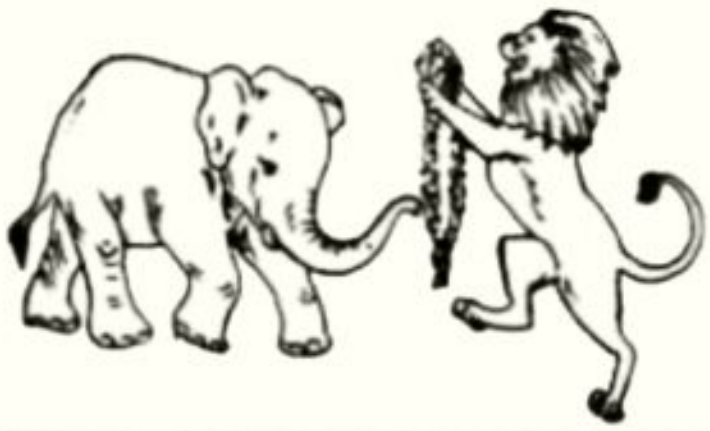

ചിത്രം നോക്കി യോജിച്ച വാക്യങ്ങൾ എഴുതൂ.

.....

.....

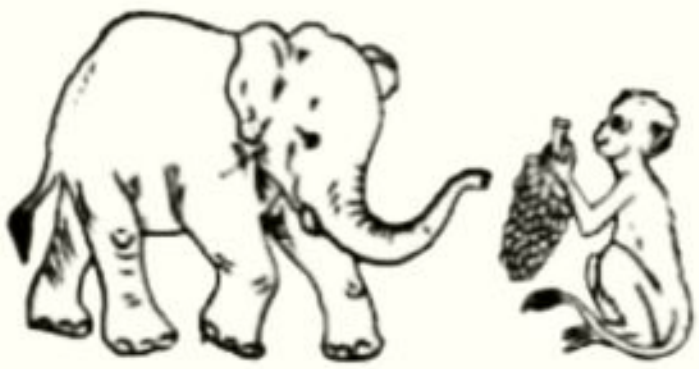

.....

.....

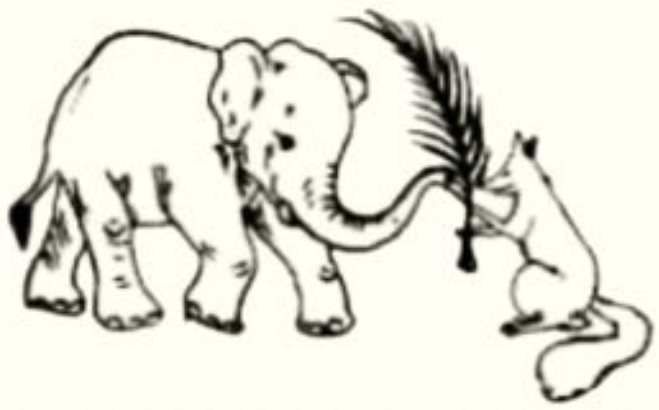

.....

.....

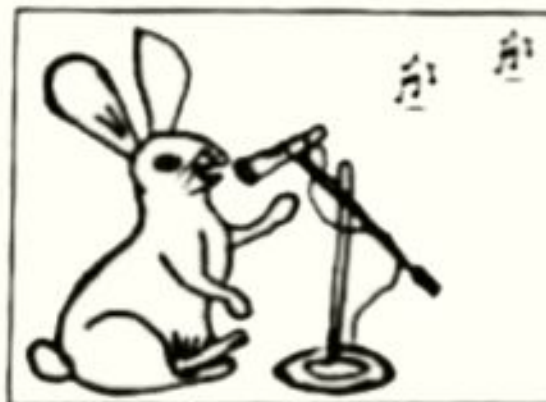

.....

.....

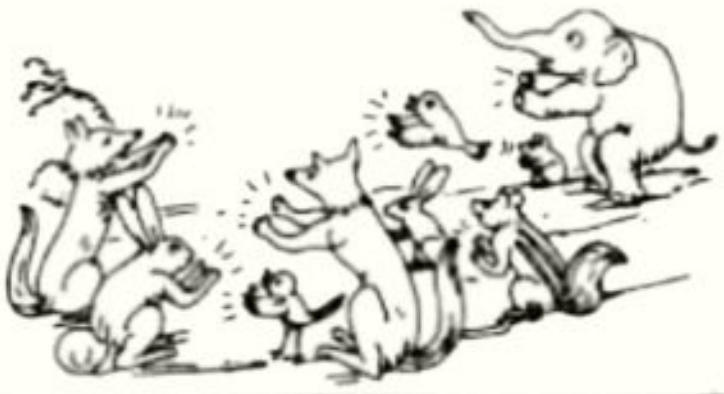

എല്ലാവരും കയ്യടിച്ചു.

പ്രവർത്തനം - 7 എത്ര എത്ര വാഹനങ്ങൾ നിലവാരസൂചിക

താഴെ കൊടുത്ത വാഹനങ്ങളെ ഉപയോഗം അനുസരിച്ച് തരംതിരിക്കൂ.

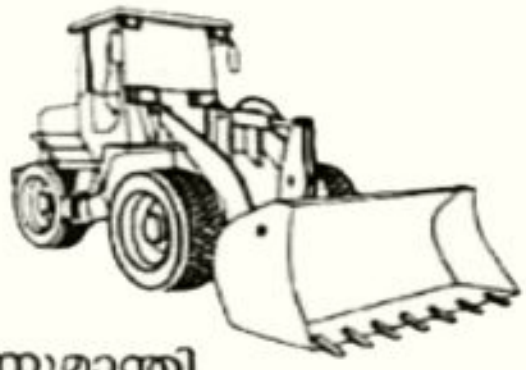

മണ്ണുമാന്തി

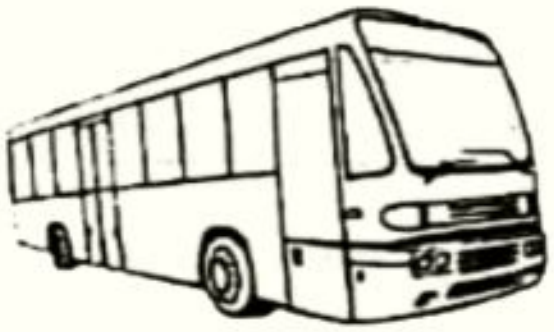

ബസ്സ്

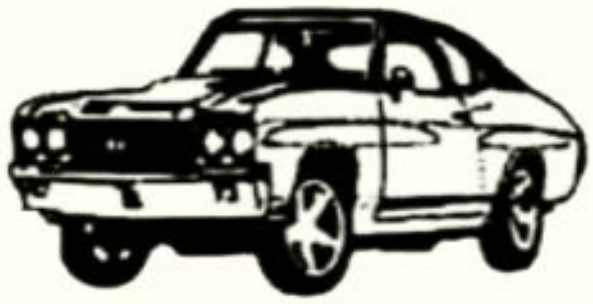

കാർ

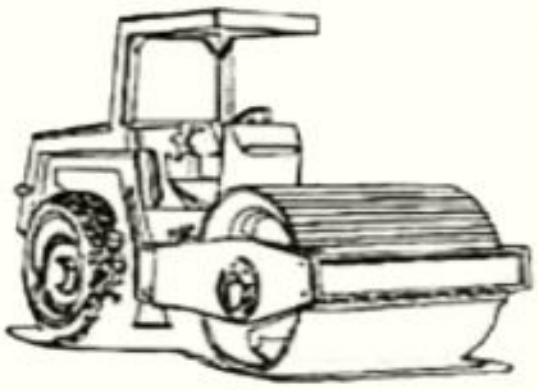

റോഡ് റോളർ

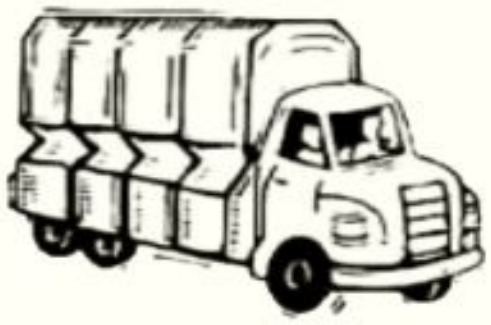

ലോറി

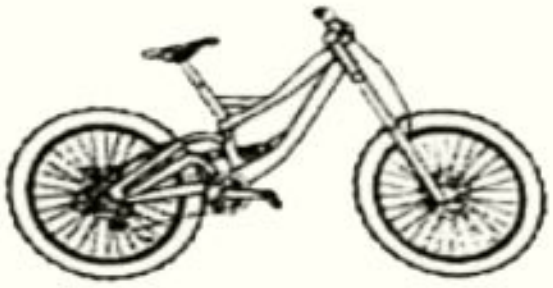

സൈക്കിൾ

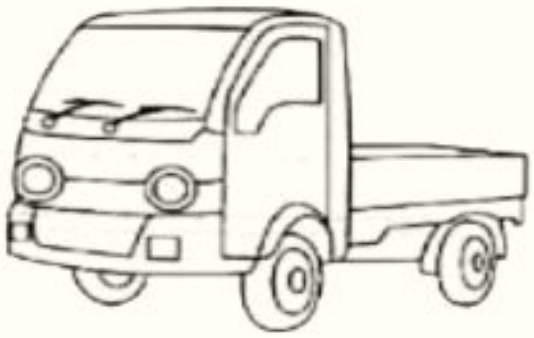

ടെമ്പോ

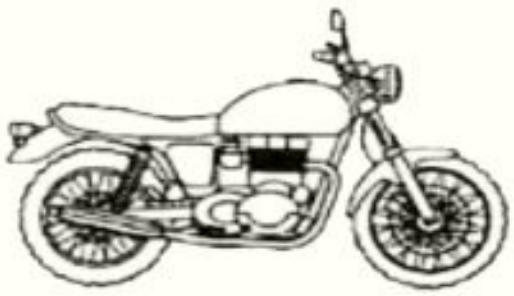

മോട്ടോർ സൈക്കിൾ

ജോലി ചെയ്യാൻ ....

പുക ഇല്ലാത്ത വാഹനം ഏത്?

പ്രവർത്തനം – 8 കല്ലുകൾ എത്ര?

നിലവാരസൂചിക

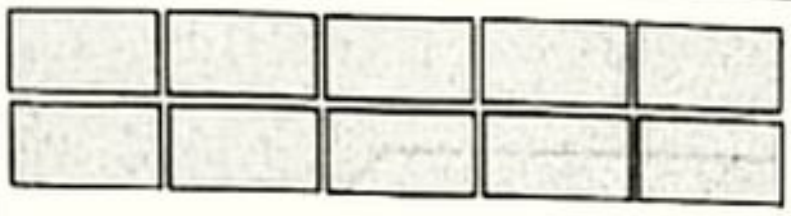

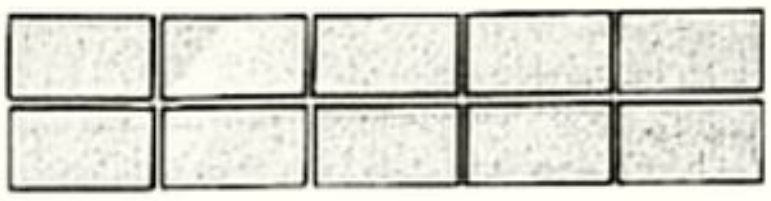

കല്ലിൻകൂട്ടങ്ങൾ കൂട്ടി നോക്കി ആകെ എത്രയെന്ന് കണ്ടെത്തൂ.

10

10

ആകെ 10 + 10 =

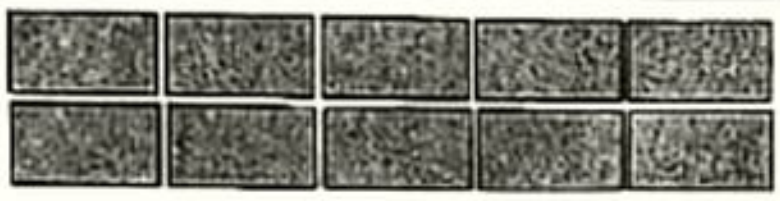

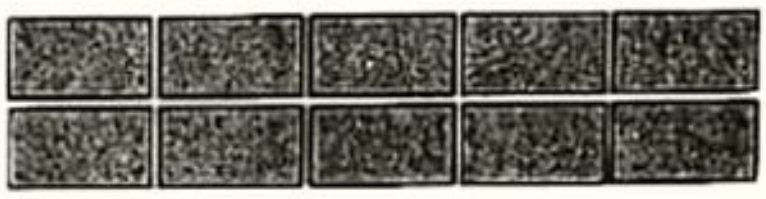

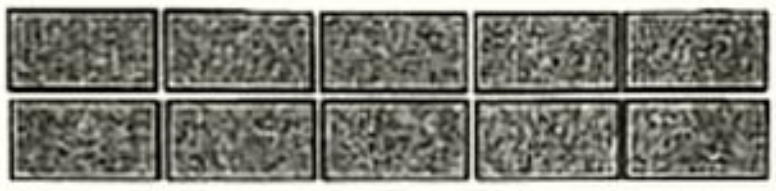

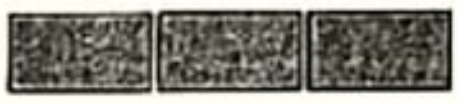

ആകെ

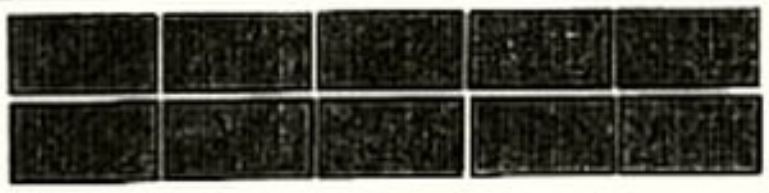

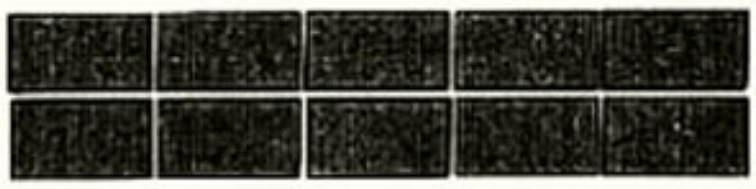

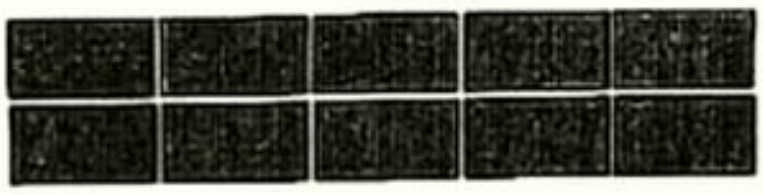

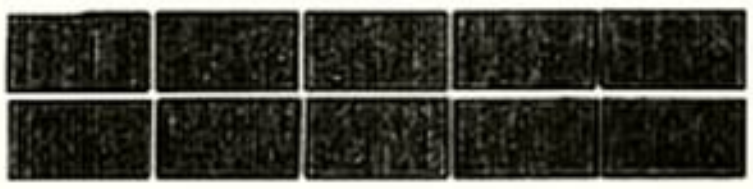

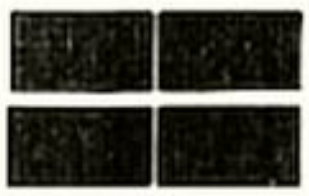

ആകെ

- വലിയ കൂട്ടത്തിലെ കല്ലുകൾ എത്ര?
- ചെറിയ കൂട്ടത്തിലെ കല്ലുകൾ എത്ര?

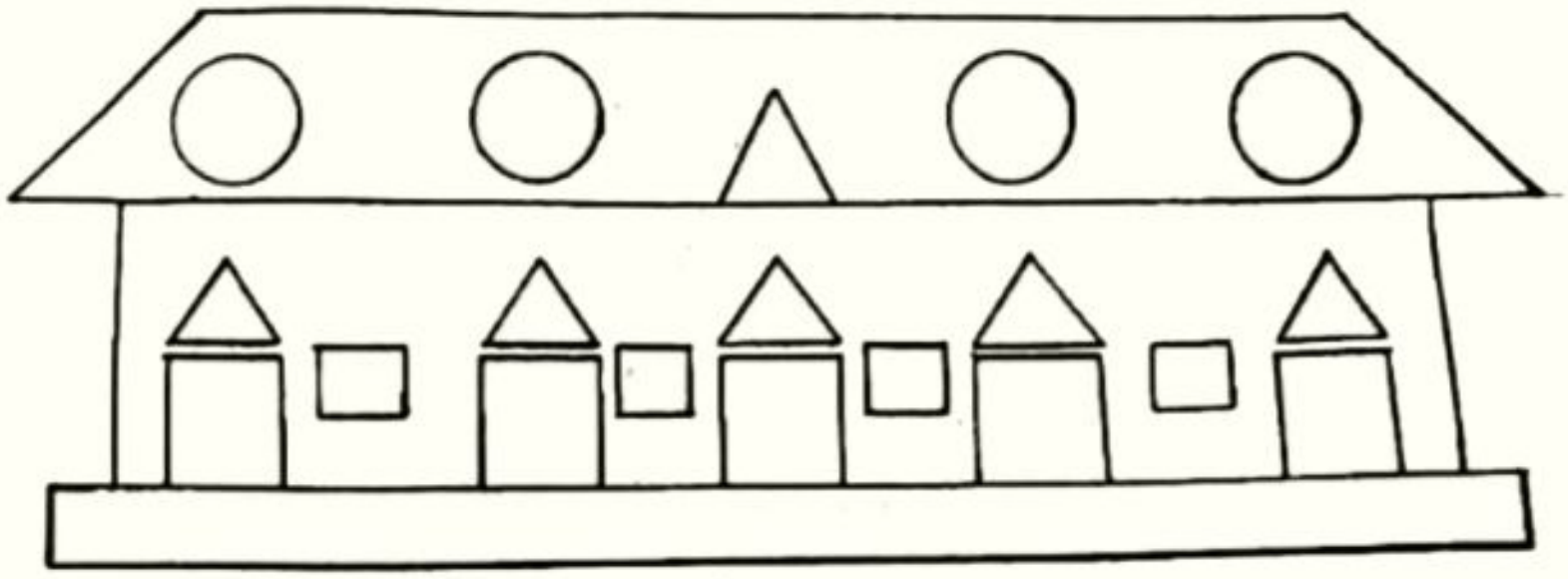

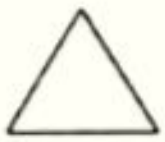

പ്രവർത്തനം - 9 കാട്ടിലെ വിദ്യാലയം നിലവാരസൂചിക

രൂപങ്ങൾ എണ്ണി എഴുതൂ.

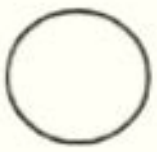

എത്ര എണ്ണം ?

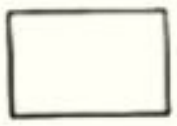

എത്ര എണ്ണം ?

എത്ര എണ്ണം ?

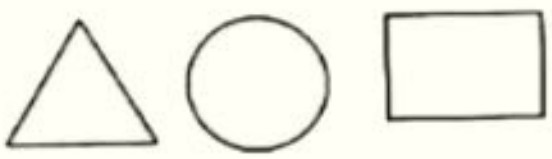

ഇവ ഉപയോഗിച്ച് ചിത്രം വരയ്ക്കൂ.